MASSE	Séquence 1	Séance 1
CP	TRACE ÉCRITE AVEC CONCLUSION	

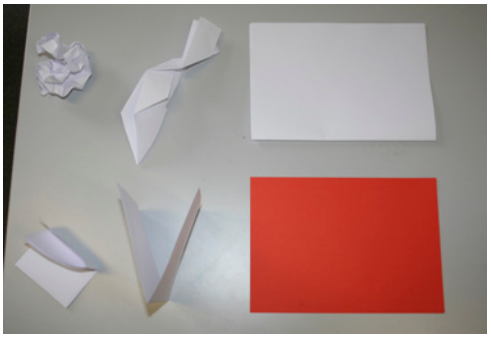

Quelles feuilles ont la même masse que la feuille rouge ?

La feuille ..... a la même masse que la feuille rouge.

Des objets qui n'ont pas la même forme peuvent avoir la même masse.